第 40_1 项训练：数量统计

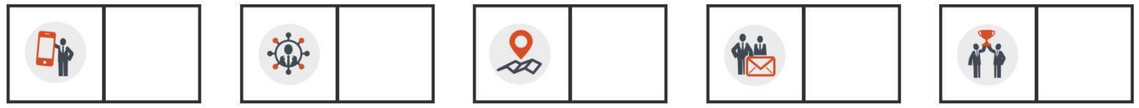

训练提示：统计不同图标的数量

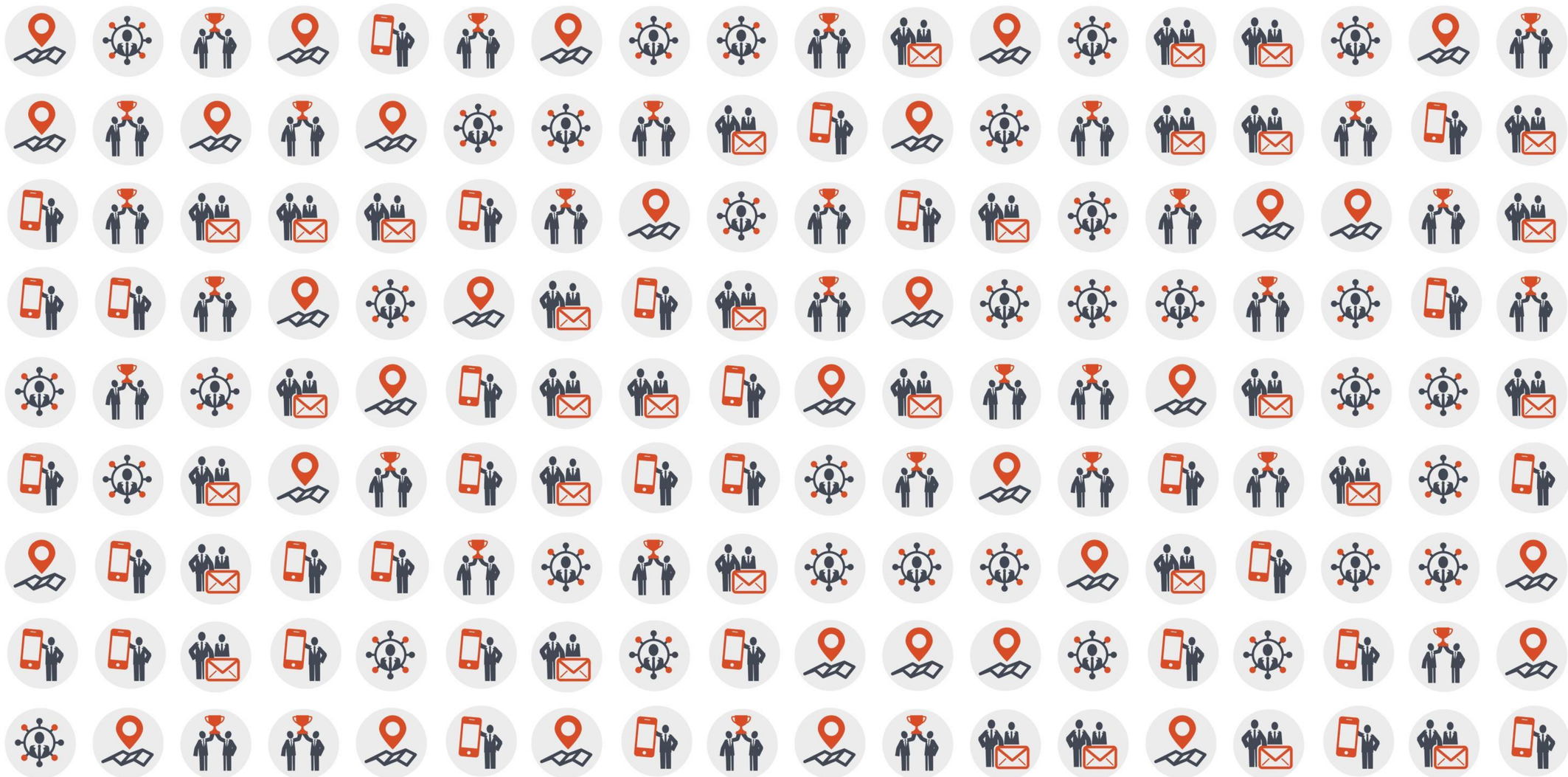

使用日期：　　计时：　　分　　秒　　错误：　　评语：

第 40_2 项训练：记忆排序

训练提示：记忆图标顺序，然后盖住，再写出其顺序

图例区

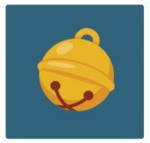	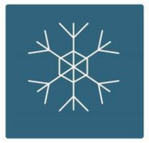	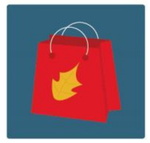	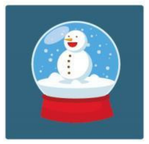	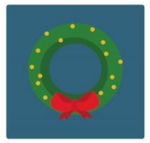	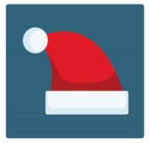	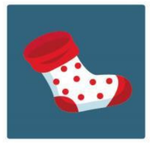
1	2	3	4	5	6	7

填写区

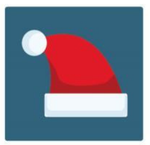	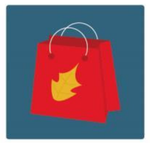	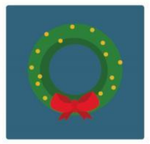	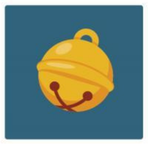	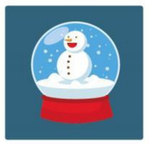	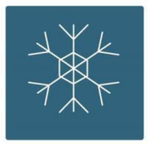	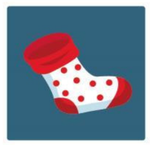

使用日期：　　计时：　　分　　秒　　错误：　　评语：

第 40_

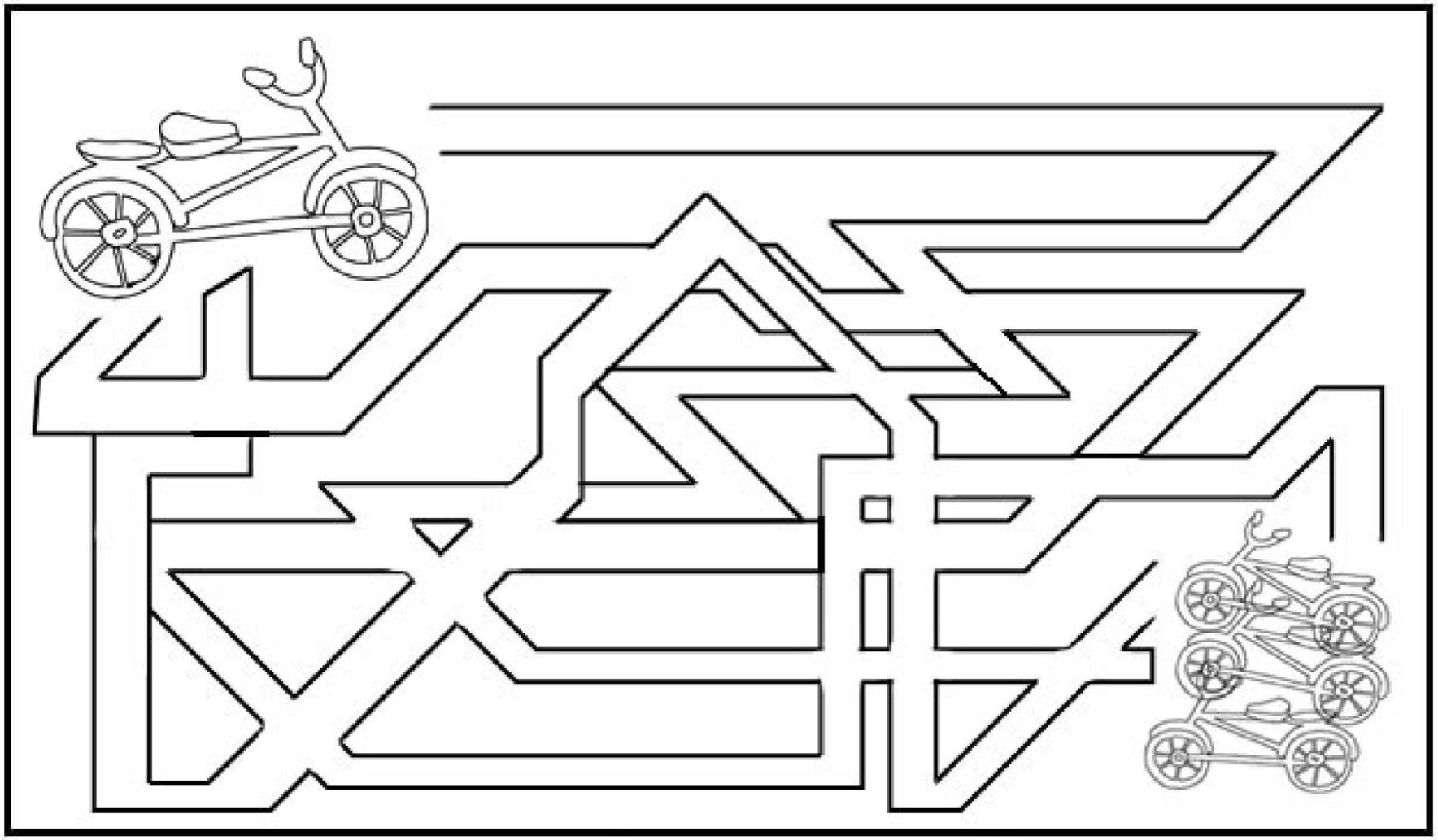

3 项训练：迷宫

走迷宫

这个自行车要停放到右下角的地方,小朋友来帮忙
走走看哦,一共有几条路可以到那里呢

使用日期:　　计时:　　分　　秒　　错误:　　评语:

第 40_4 项训练：一笔画虚线

使用日期：　　计时：　　分　　秒　　错误：　　评语：